Σχολείο ..... Ημερομηνία.....

Ονοματεπώνυμο..... Τμήμα..... Αριθ. Καταλ.....

Σχεδίαση - Δομή επανάληψης- Κανονικά Πολύγωνα

1) Δοκιμάστε τις παρακάτω εντολές. Τι σχήμα προκύπτει; **Τι παρατηρείτε;**

Εντολές- Κώδικας	Πλακίδια	Σχήμα

`pen black`
`for [1..3]`
`  fd 100`
`  rt 120`
	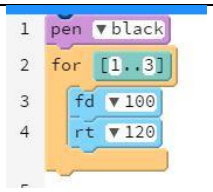	

3) Δώστε τις κατάλληλες εντολές για τη δημιουργία των παρακάτω σχημάτων, **χρησιμοποιώντας την εντολή** `for` (η χελώνα αρχίζει και τελειώνει στην ίδια θέση που φαίνεται). Γράψτε τις εντολές στο Φύλλο εργασίας, προσέχοντας τη σύνταξή τους.

		εντολές	**Χρησιμοποίησες Πλακίδια ή Κώδικα;**
τετράγωνο	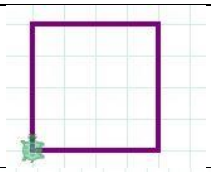		
Κανονικό εξάγωνο	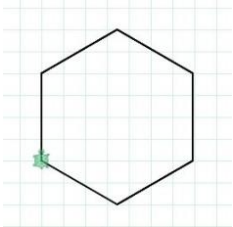		
Κανονικό δεκάγωνο	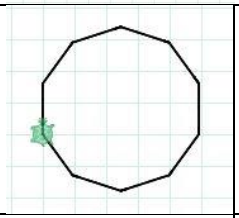		
Κανονικό επτάγωνο	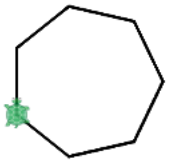		
Κύκλος (**προσεγγιστικά ως ένα κανονικό πολύγωνο με πολλές γωνίες**)	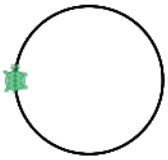		